Порівнюємо групи об’єктів за кількістю («більше», «менше»). Знаки порівняння («>», «<»). Поняття «нерівність».

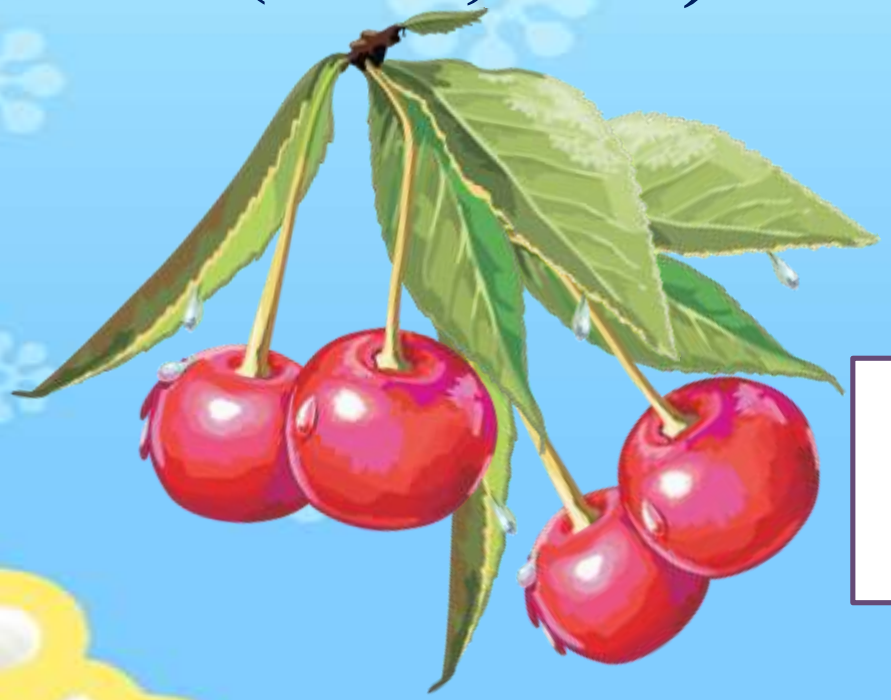

>

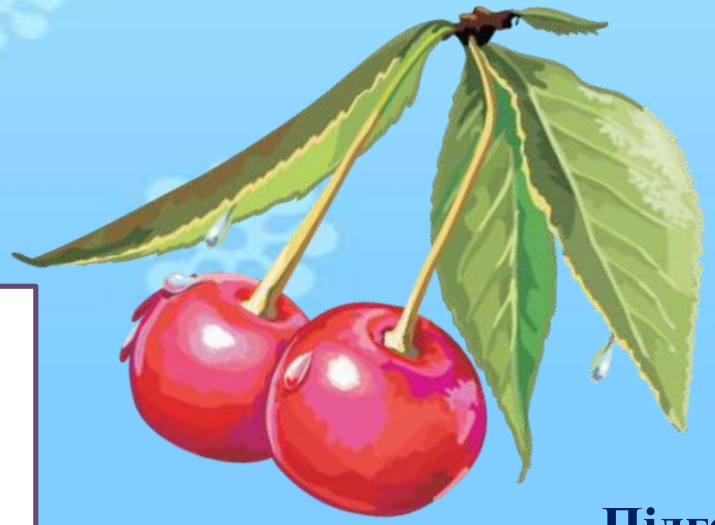

Підготувала
вчитель початкових класів
Баранник Л.О.

Лічба

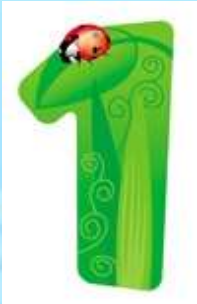
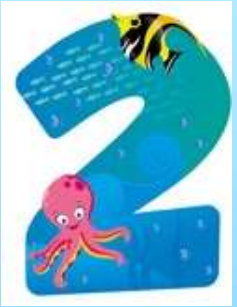
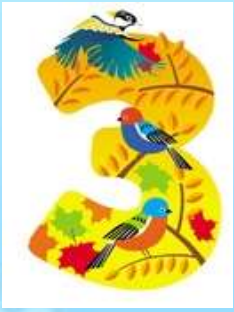
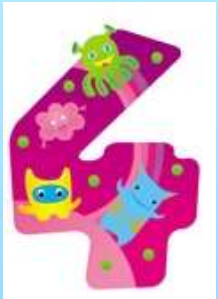
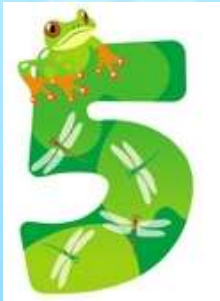
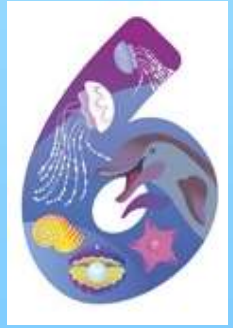
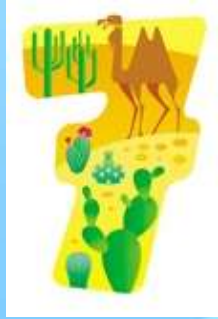
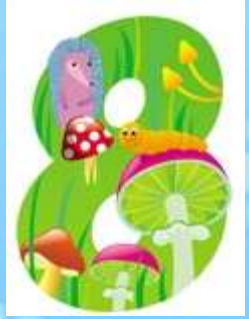
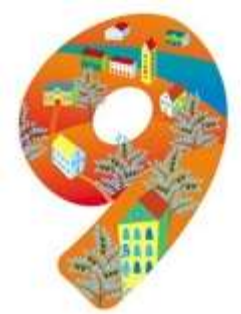
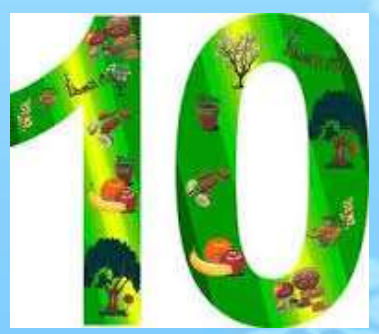

Яке число пропустили?

1, 2, 3, 4, 5, 6, 7, 8, 9

8, 7, 6 5, 4, 3 1, 2, 3

Назви «сусідів» числа

1 2 3

2 3 4

3 4 5

Повторюємо склад чисел

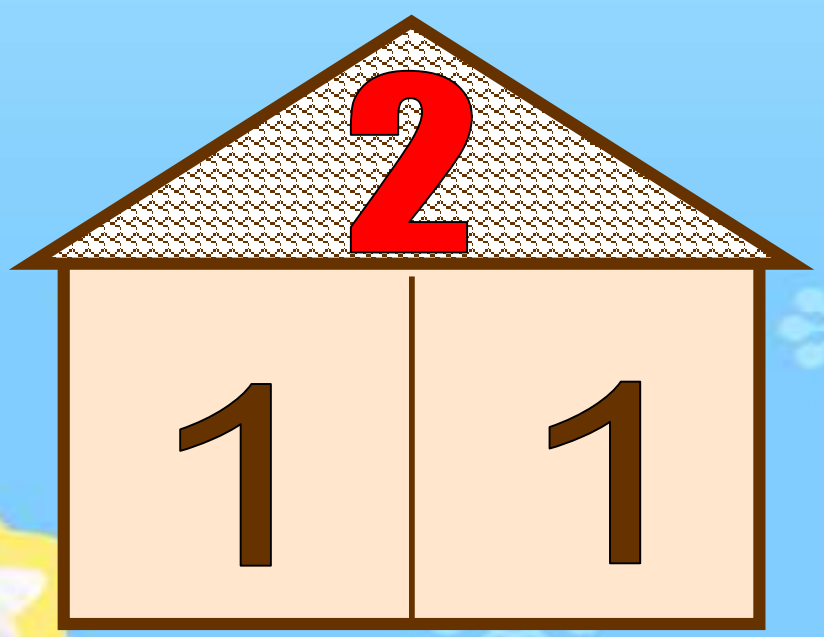

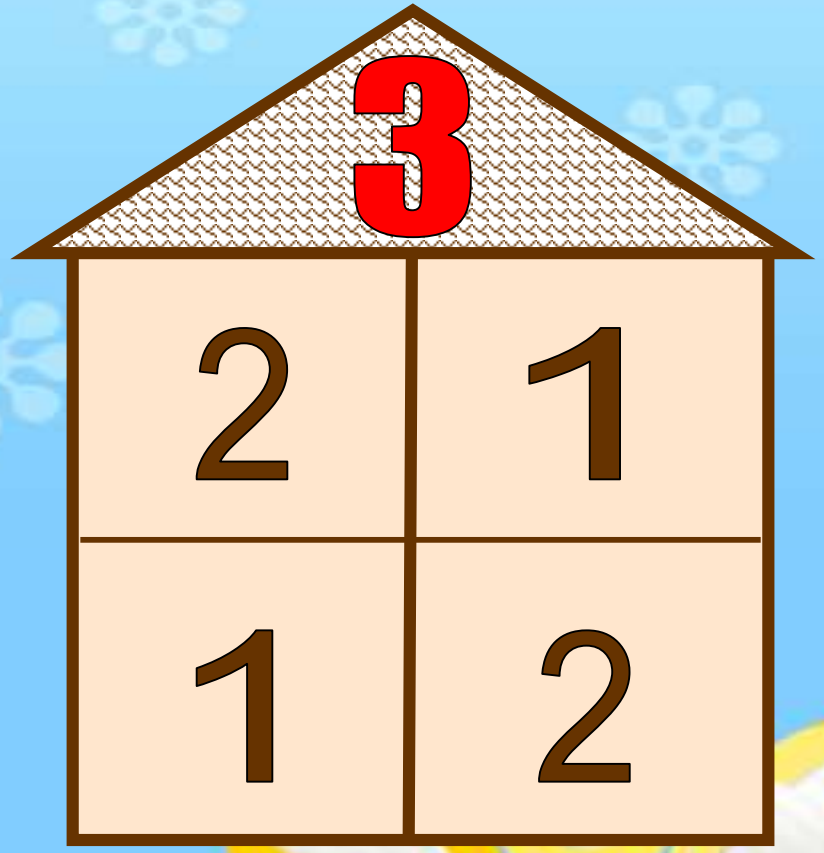

4

1	3
2	2
3	1

5

1	4
2	3
3	2
4	1

Дорівнює чи не дорівнює?

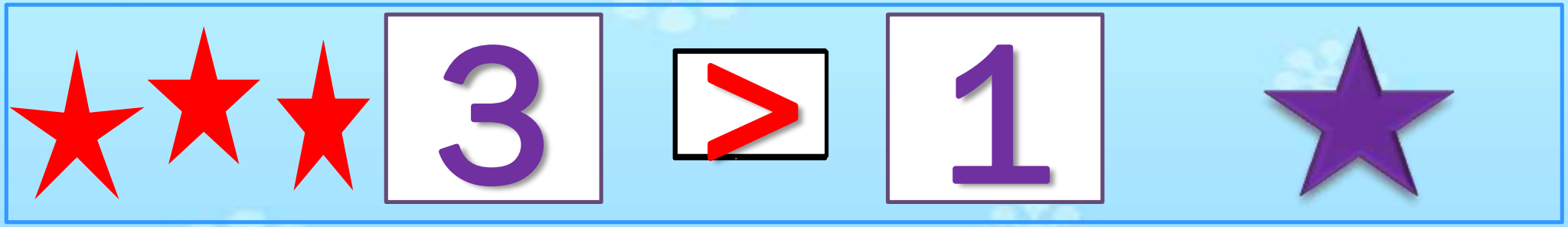

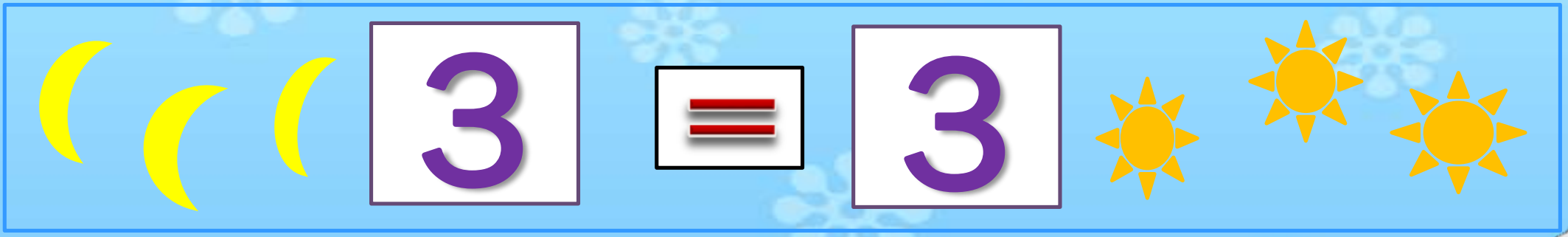

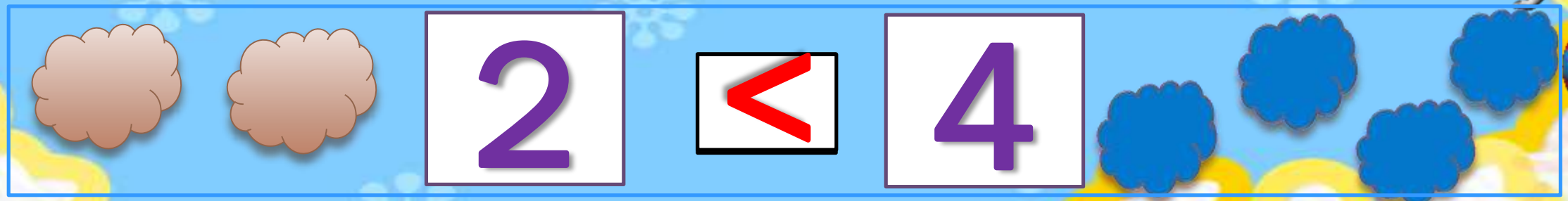

З Н А К И

> більше

< менше

= дорівнює

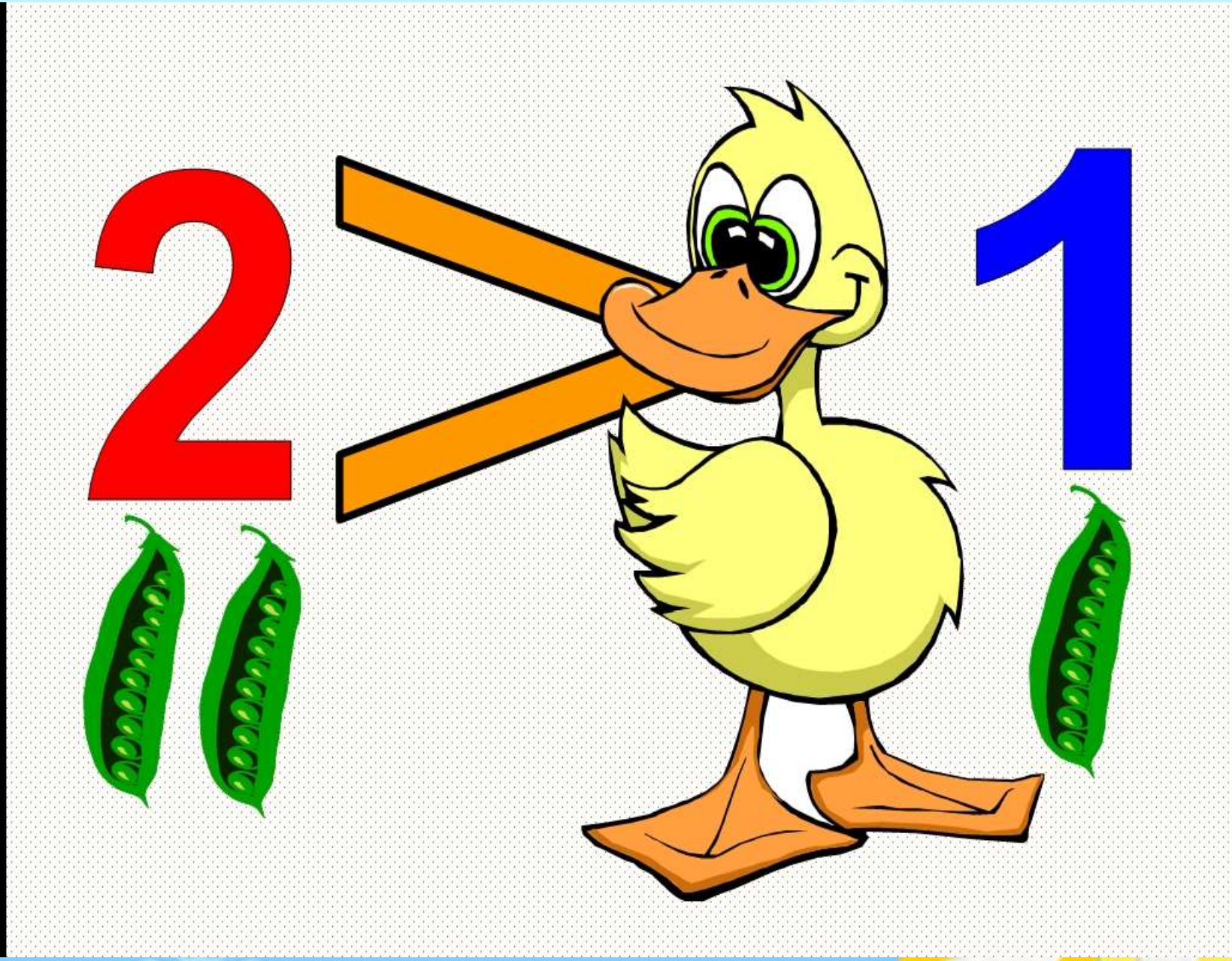

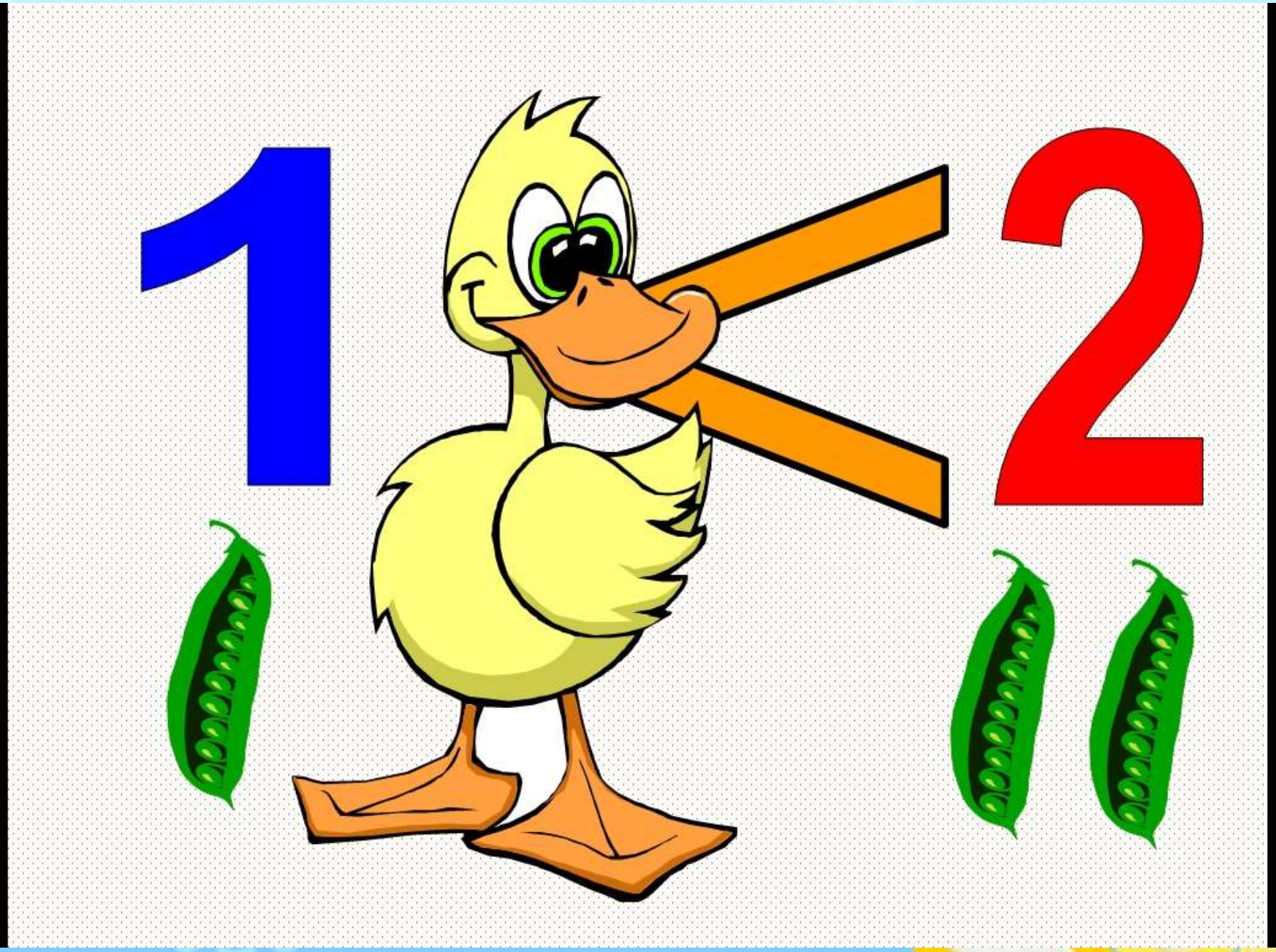

2
>
1

1
<
2

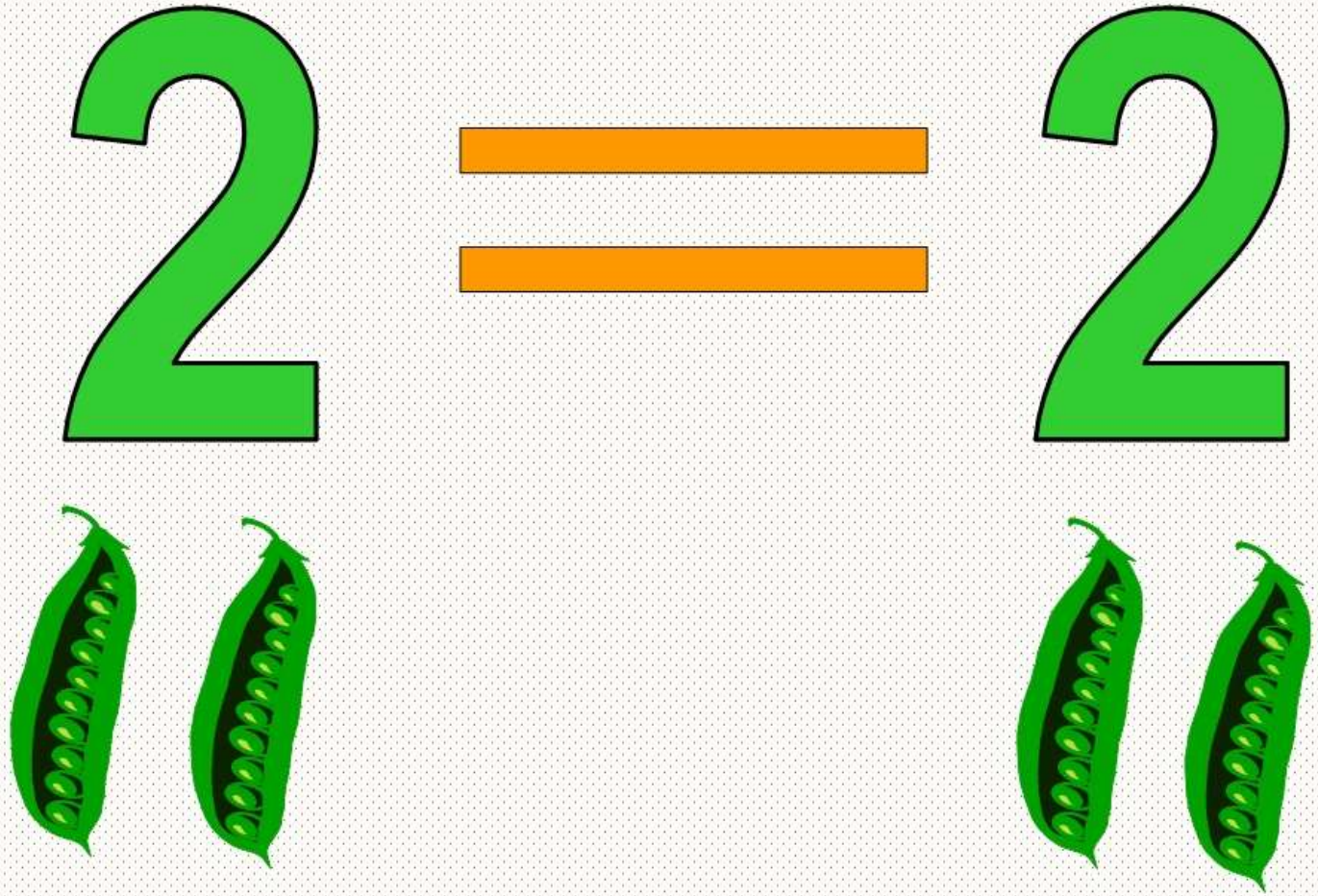
2 = 2

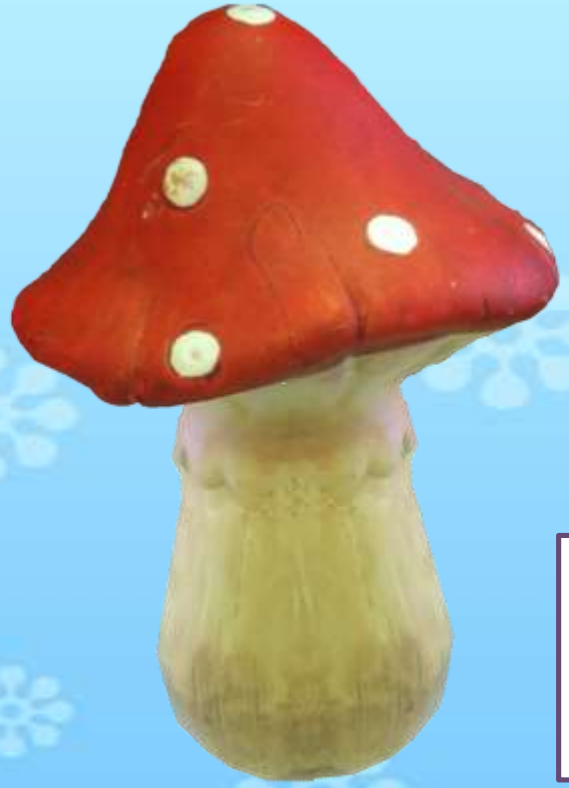

1 < 2

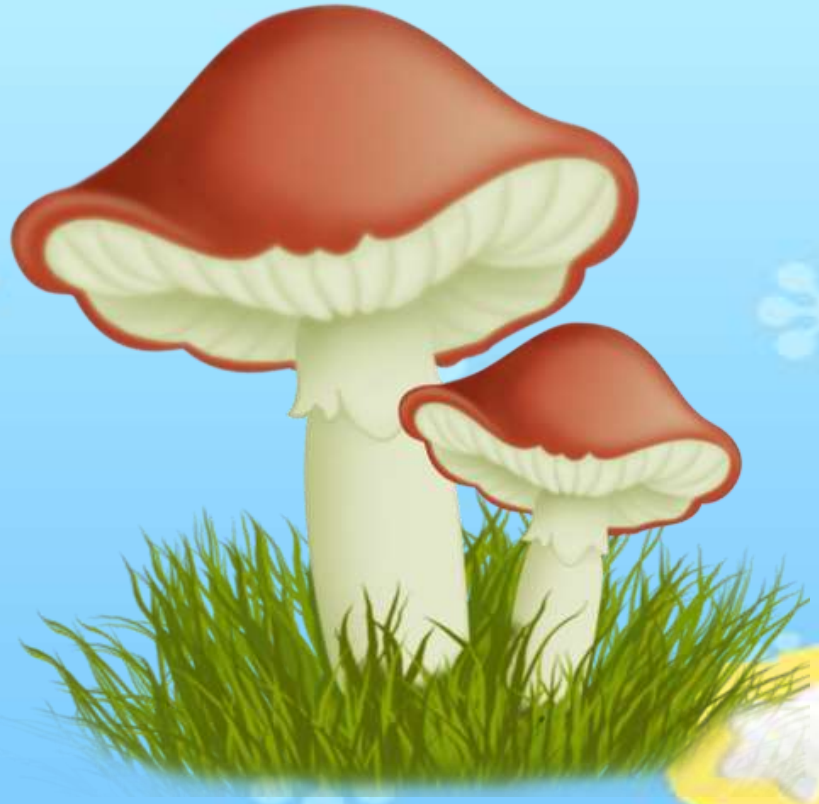

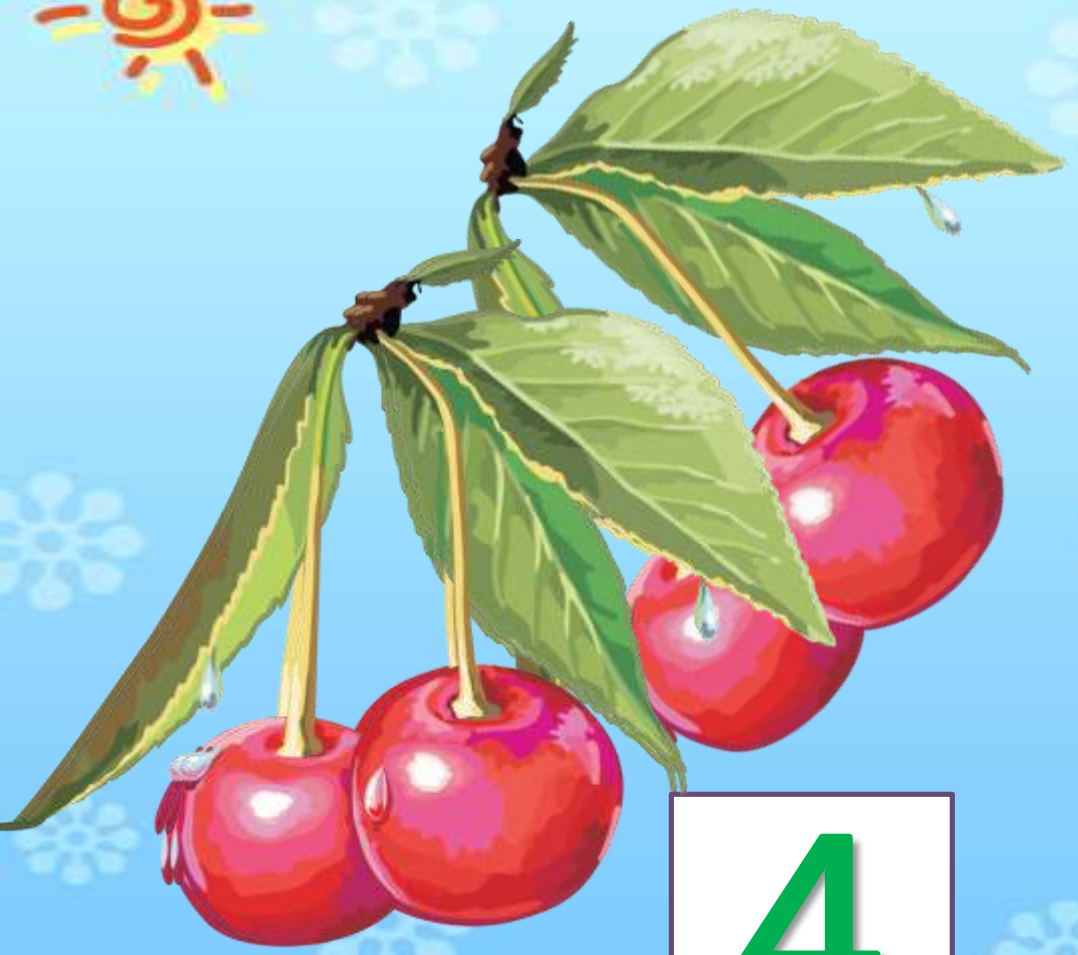

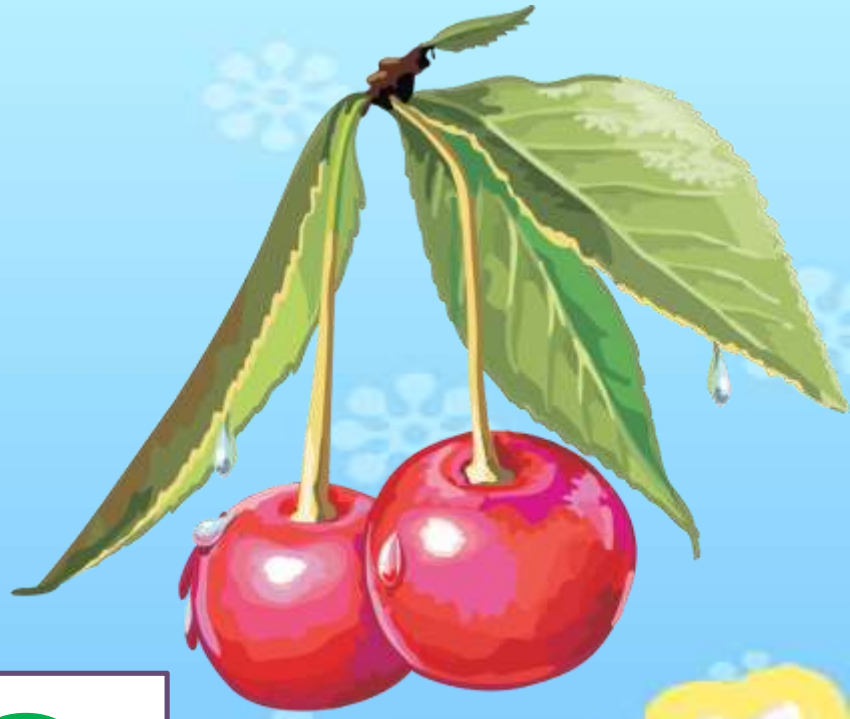

4 > 2

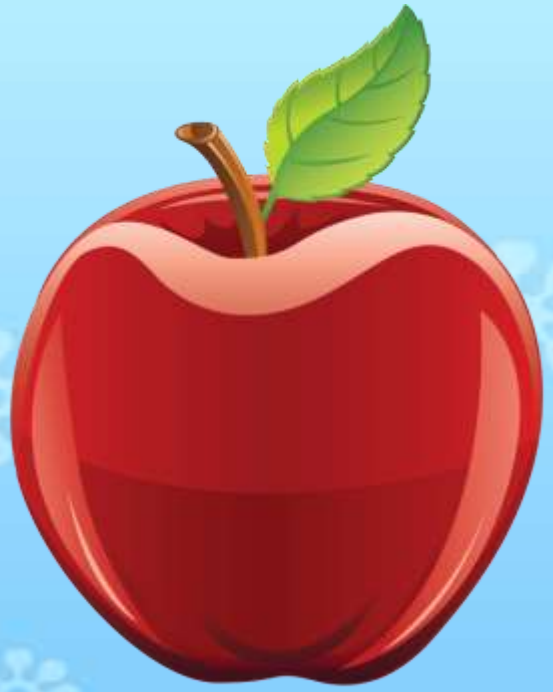

1 = 1

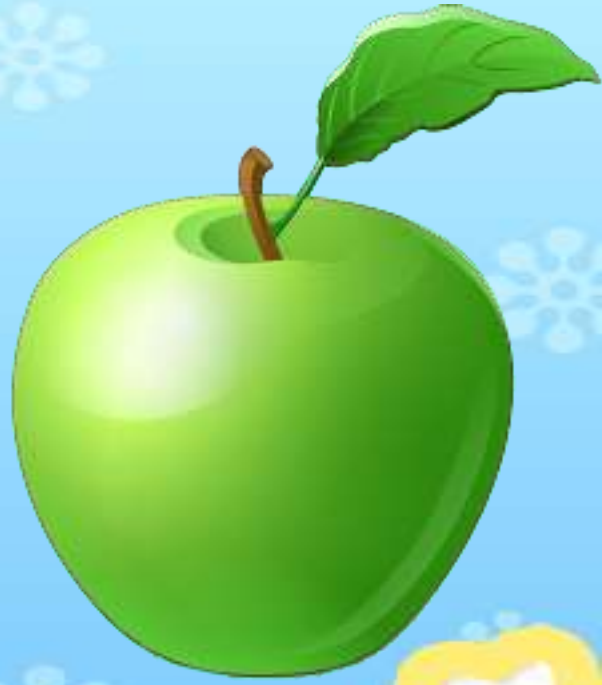

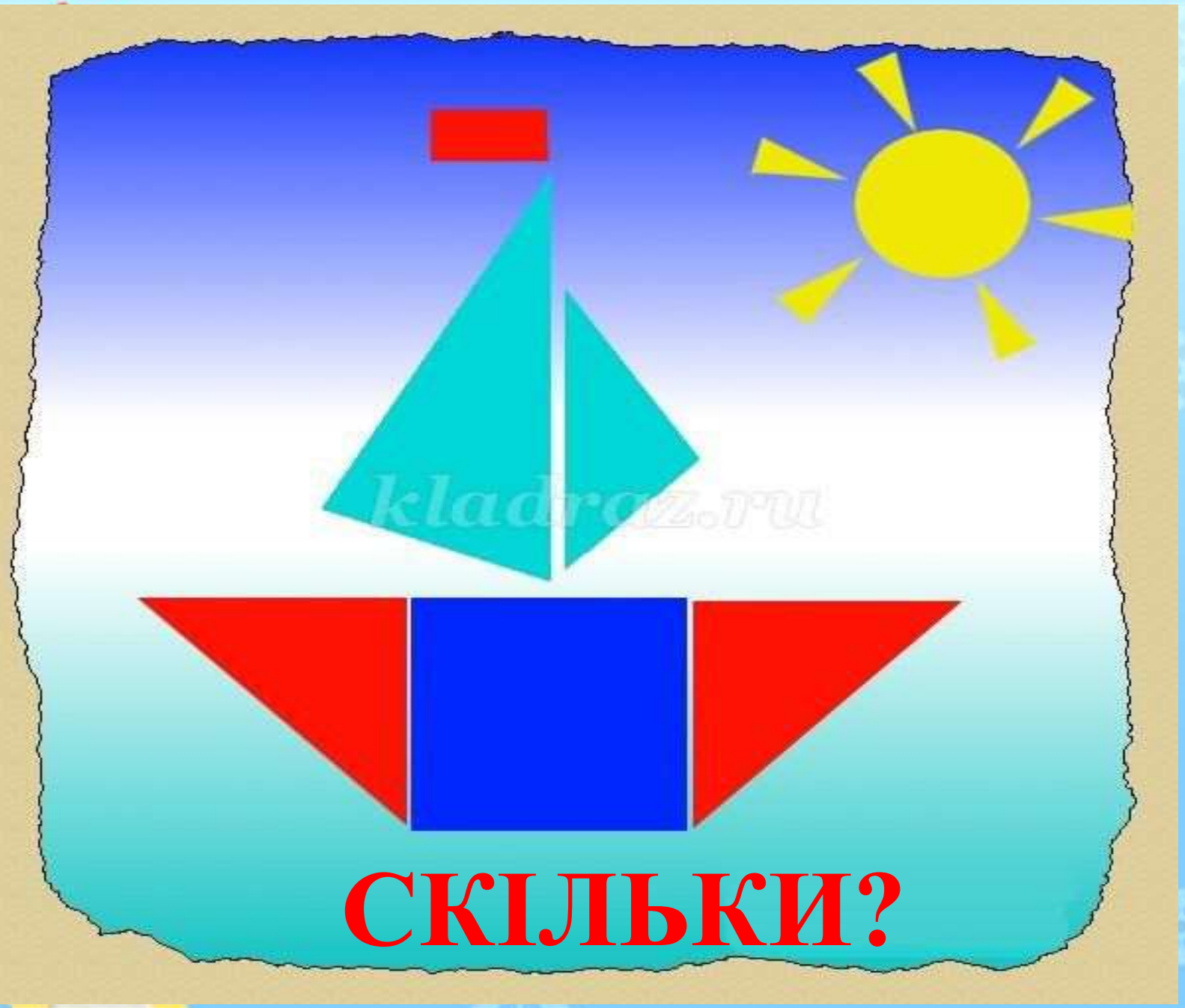

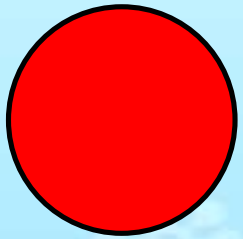

1

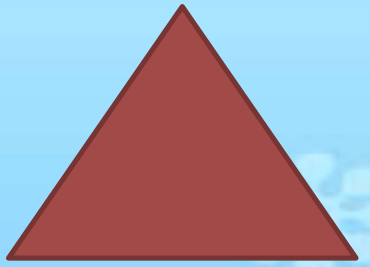

10

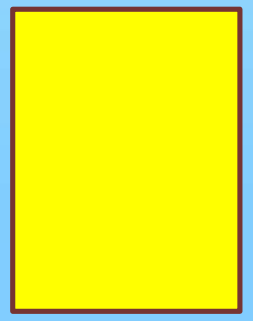

2

Порівняйте числа та прочитайте записи

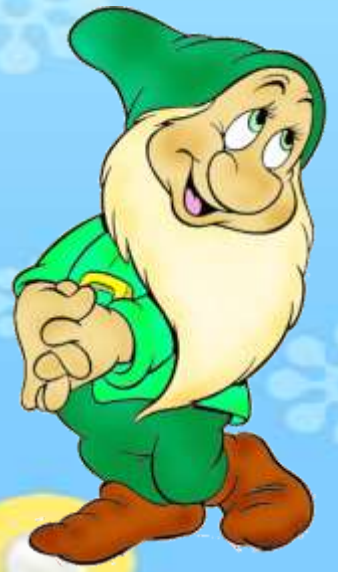

2 > 1	1 < 3	3 > 2
4 > 2	1 = 1	4 < 5

Весела лічба

3

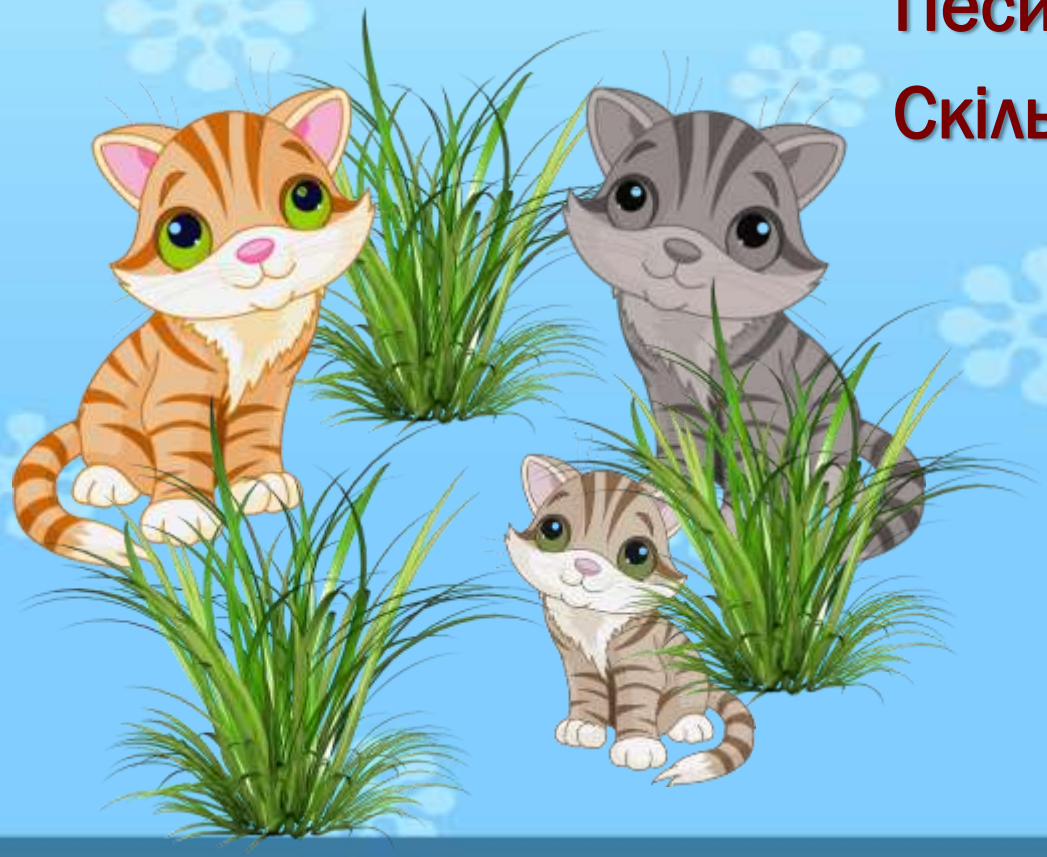

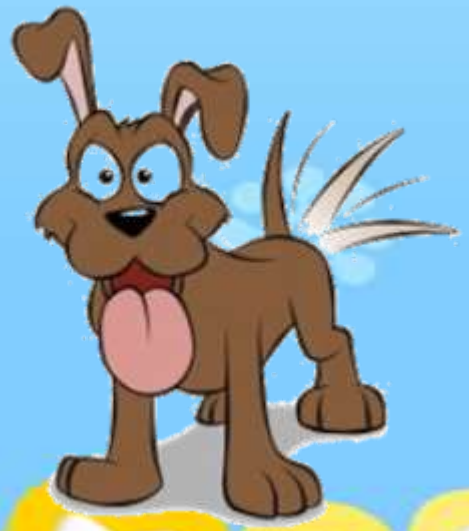

Три веселі киці
Грались на травиці.
Песик теж до них прибіг.
Скільки котиків усіх?

МОЛОДЦІ!!!

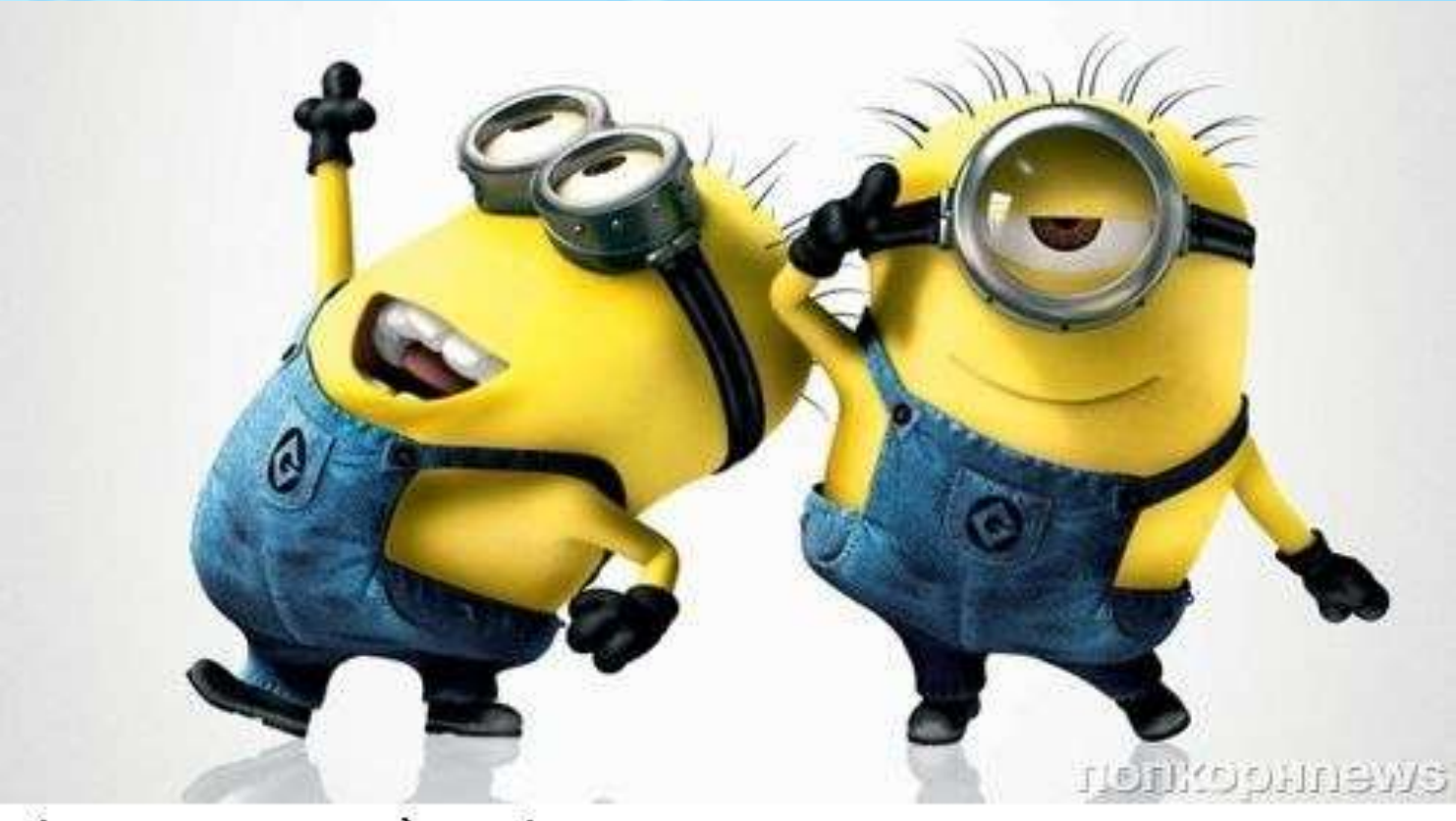